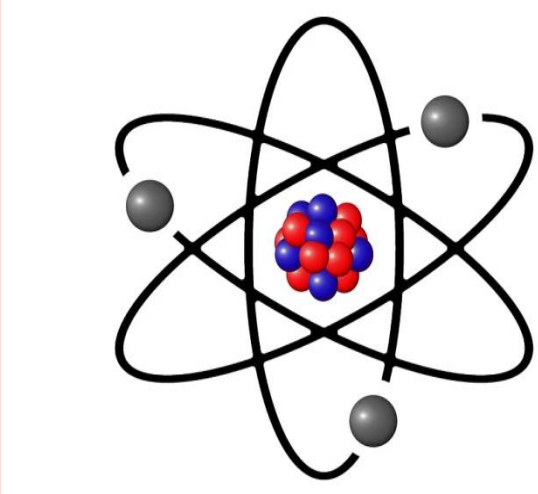

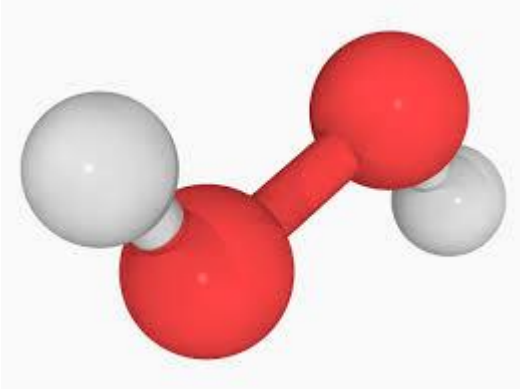

Хемија за 7.разред

Обнављање –атоми и молекули

Одговори на питања:

1. Заокружи која слика приказује молекул воде?

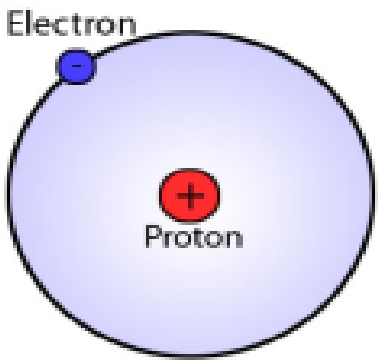

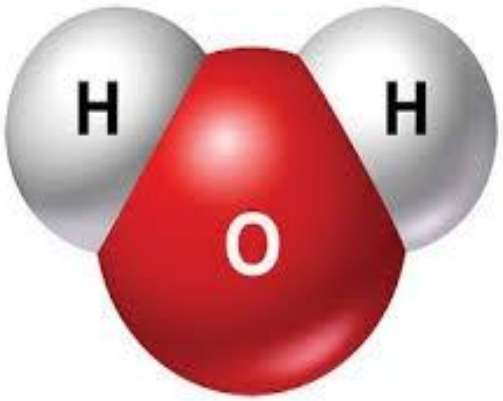

2.

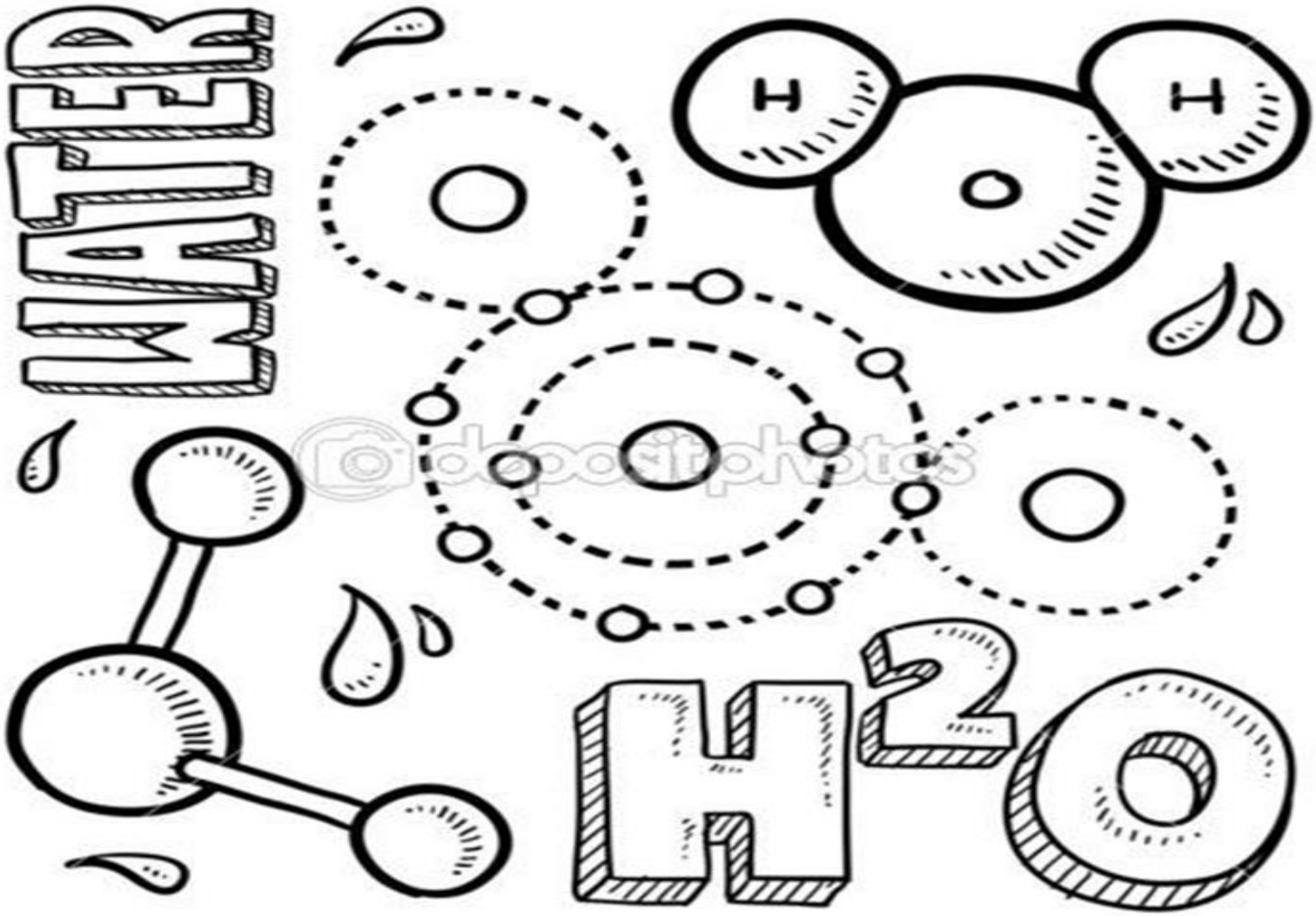

Нацртај, повежи линије и обоји.

3.

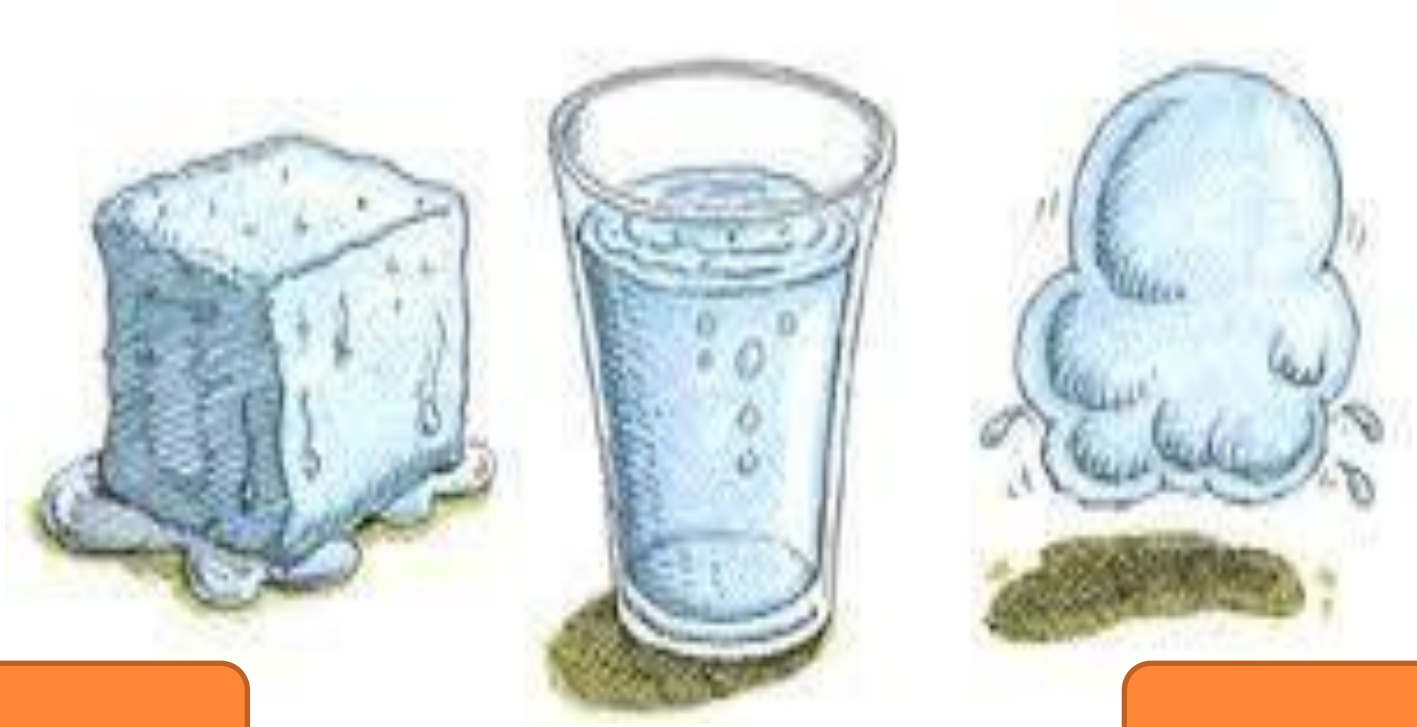

Шта је на слици приказано? Вода се у природи може наћи у каквом стању? Напиши у празна поља.

4.

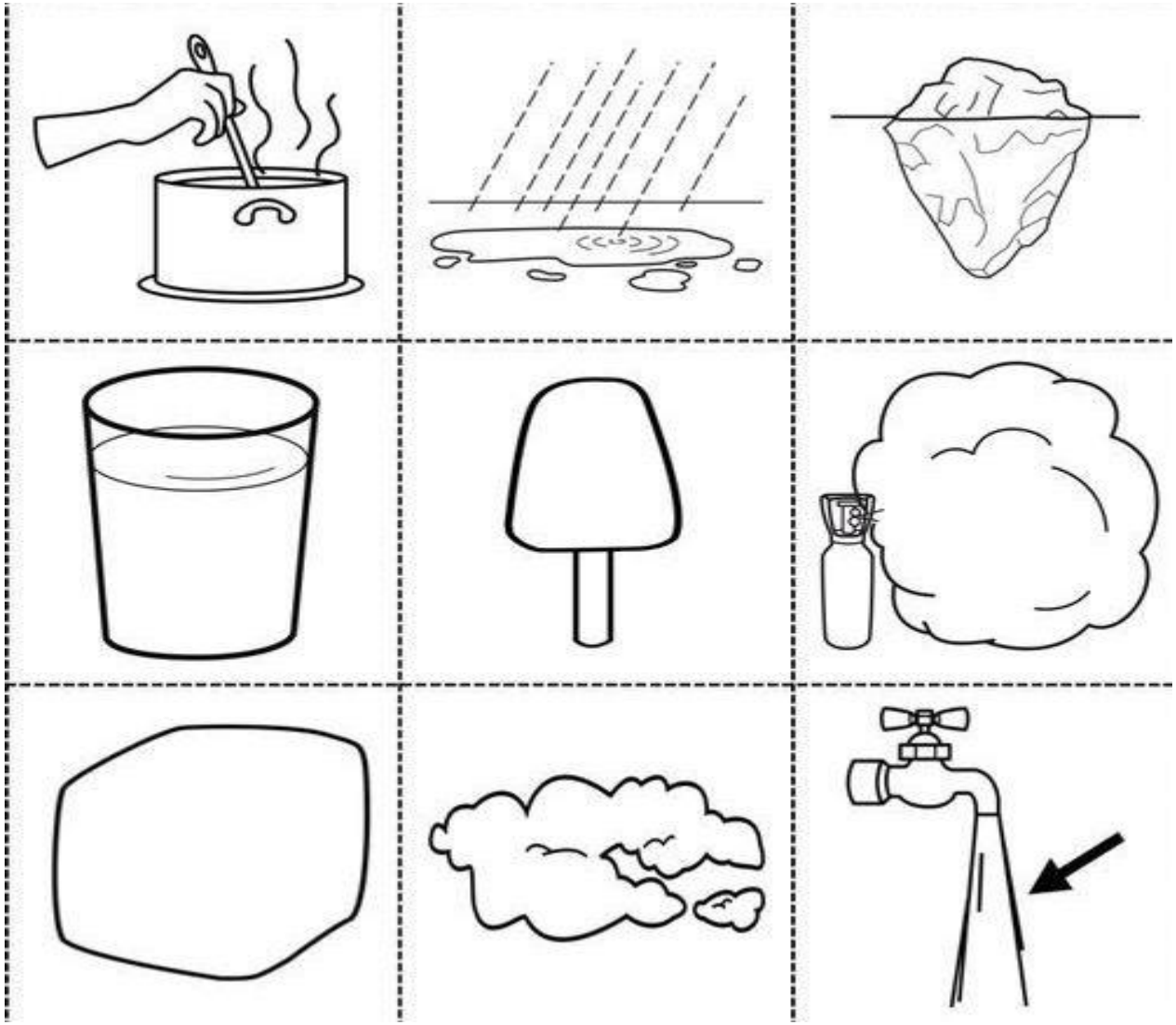

Обоји слику воде у течном стању.

5. Испричај како дечак и девојчица користе воду? Обоји

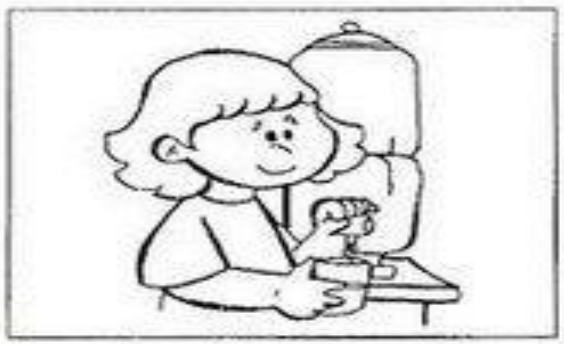

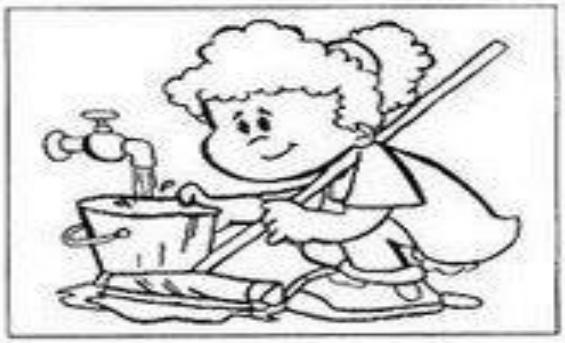

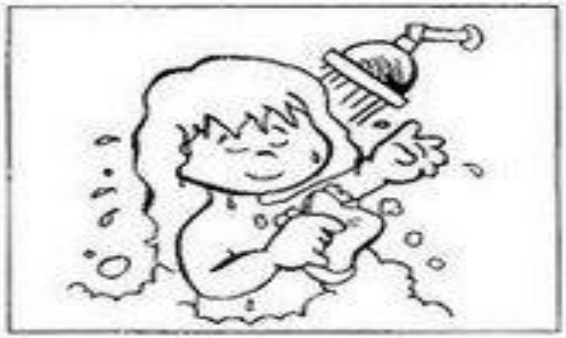

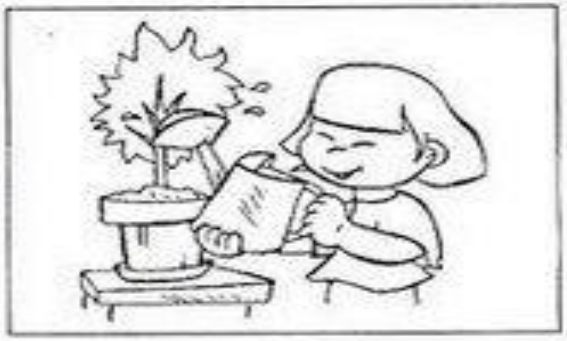

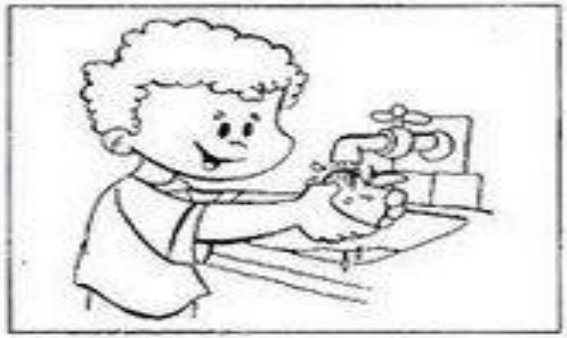

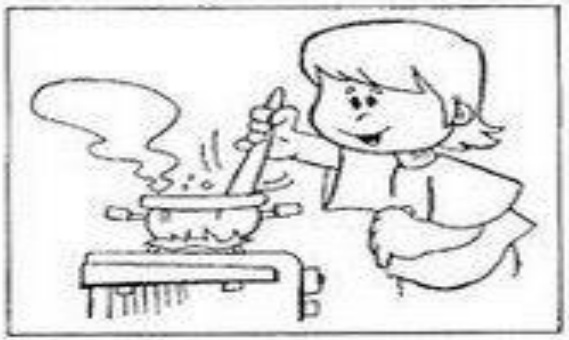

БРАВО!

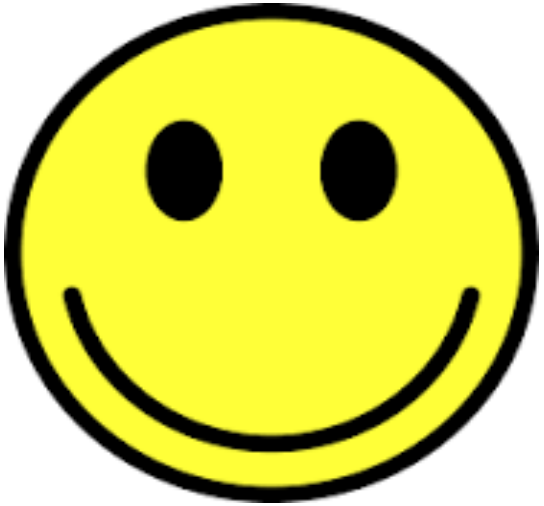